解答用紙　適性検査Ⅱ

受検番号

得点
※

※のらんには、記入しないこと

1

〔問題１〕

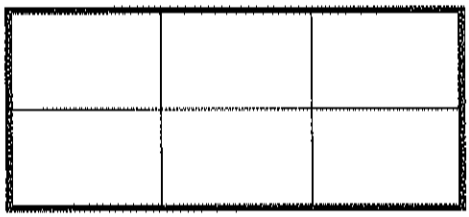

〔説明〕

※

〔問題２〕

〔アの側面に書く４個の数〕	〔イの側面に書く４個の数〕
〔ウの側面に書く４個の数〕	〔エの側面に書く４個の数〕
〔アの展開図〕 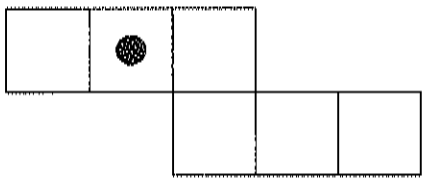	〔イの展開図〕 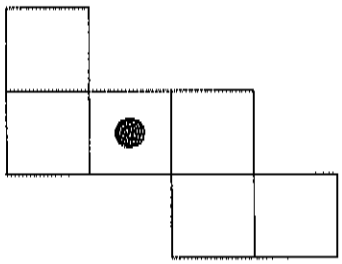
〔ウの展開図〕 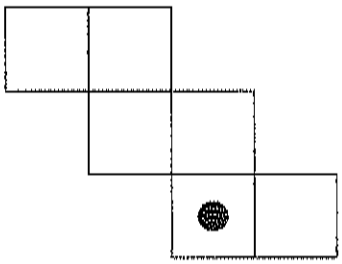	〔エの展開図〕 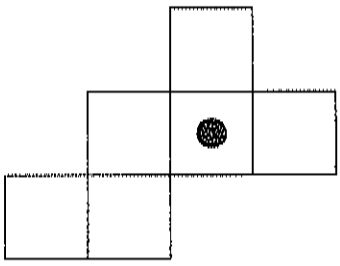

※

2

〔問題１〕

※

〔問題２〕

（選んだ二つを○で囲みなさい。）

図３　　図４　　図５

※

3

〔問題１〕

（１）

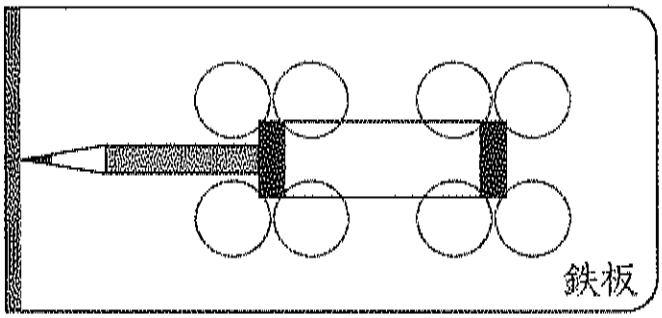

（２）

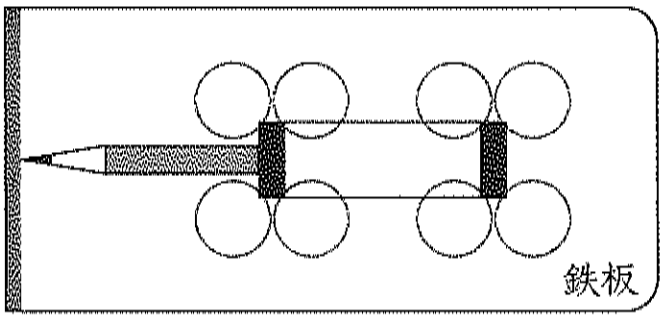

〔理由〕

※

〔問題２〕

（１）　　個

（２）〔大きい場合〕

〔理由〕

※